(A-26-Eng) No. of Printed Pages : 3

SARDAR PATEL UNIVERSITY
FYBCOM Examination (External)
Advanced Accounting & Auditing-I
AA101

18th March, 2017
Time: 2:00 pm to 5:00 pm

No. Printed Pages: 03
Total Marks: 100

Note: Figures to right indicates the marks

Que.1
Explain the Meaning, Advantages& Limitations of Single Entry System. **(20 Marks)**

OR

Que.1
Explain the difference between: **(20 Marks)**
(a) Government Accounting System & Mercantile Accounting System
(b) Government Audit & Mercantile Audit

Que.2
What is Hire Purchase System? How it is differ from Installment Purchase System? Write Performa entries in books of Purchaser and Vendor. **(20 Marks)**

OR

Que.2
Mr. Amar of Ahmedabad consigned 600 fans to Mr. Bharat of Bhavnagar, each cost of Rs.150. On the same day Amar incurred following expenses: Carriage Rs.100, Freight Rs.200, Insurance premium Rs.600. **(20 Marks)**

All fans received by Bharat and he send bank draft of Rs.20, 000 to Amar. He also pays Rs.1500 for Octroi, Rs.1000 for advertisement.

According to account sales 400 fans sold for cash each at Rs. 200, 100 fans were sold at to Gokul on credit, and 50 fans were sold to Arvind on credit each at Rs. 300.

Gokul and Arvind both become bankrupt and 75% could be recovered from them. Bharat is entitled to receive 5% commission on sales. Finally Bharat settled his account with Amar by cash.

From the above Information you are required to prepare Consignment Account in books of Mr. Amar.

Que.3

(20 Marks)

(P.T.O.)

Write short notes on followings with suitable example:
(1) Average Clause
(2) Consequential Loss Policy

OR

Que.3 **(20 Marks)**

Fire took place in Yash Furniture Mart on 28th December 2010, and following Information available from their books. You are required to find out total amount of claim.
(1) Goods worth of Rs.10, 000 and furniture of Rs.5, 000 can be saved.
(2) Following Information are related with year 2007,2008,2009:

	2007	**2008**	**2009**
Opening Stock	50,000	65,000	60,000
Purchase	1, 00,000	1, 25,000	1, 30,000
Sales	1, 45,000	1, 60,000	1, 75,000
Wages	4,000	4,500	5,000
Carriage outward	5,000	6,200	6,600

(3) Firm have fire insurance policy in respect of stock of Rs. 60,000 and of Rs.45,000 in respect of Furniture. Firm have Total Furniture of Rs.75,000 on the date of fire.
(4) Closing stock values on 31-12-2009 at Rs.80,000.
(5) During the year up to 27th December, 2010 total Purchase made of Rs.1,20,000, while sales recorded Rs.1, 55,000 during the same period.

Que.4 **(20 Marks)**

Subhash does not keep a systematic record of his transactions. He is able to give you the following information regarding his assets and liabilities.

	1/1/2005	**31/12/2005**
Creditors for goods	21,000	19,000
Creditors for expenses	1,500	1,800
Bills payable	8,700	11,500
Sundry debtors	35,000	34,000
Stock (at cost)	28,000	25,000
Furniture	10,000	12,000
Cash	5,100	?

The following additional information are available relating to year 2005.

	Rs.
Bills payable issued	20,800
Cash sales	15,000
Payment to sundry creditors	31,000
Expenses paid	6,600
Drawings	8,000

Bad debt during the year was Rs.900. Subhash always sells goods at cost plus 25%. Furniture is to be depreciated at 10% of the in the beginning of the year.

Prepare Subhash's Trading A/C, and Profit & Loss A/C for the year 2005, and Balance Sheet at the end of the year.

OR

Que.4 **(20 Marks)**

Explain the difference between Branch, Consignment & Joint Venture in detail.

Que.5 **(20 Marks)**

Write notes on Any Two:

(A) Objectives of Government Accounting System
(B) Meaning & Features of Farm Accounting
(C) Role of Public Accounts Committee
(D) Importance of Farm Accounting

— X —

[A-26-GUJ] Seat No. _____ No. of printed pages: 2

SARDAR PATEL UNIVERSITY
F. Y. B.Com. (EXTERNAL) EXAMINATION
2017
Saturday, 18th March
2.00 p.m. to 5.00 p.m.
AA - 101 : Advanced Accounting & Auditing

કુલ ગુણઃ ૧૦૦.

પ્ર.૧ એકનોંધી નામાપદ્ધતિનો અર્થ, ફાયદા અને મર્યાદા વર્ણવો. (૨૦)

અથવા

પ્ર.૧ નીચેના વચ્ચે તફાવત સમજાવો. (૨૦)

(૧) સરકારી હિસાબી પદ્ધતિ અને વાણિજ્ય હિસાબી પદ્ધતિ

(૨) સરકારી ઓડિટ અને વાણિજ્ય ઓડિટ

પ્ર.૨ ભાડા ખરીદ પદ્ધતિ શું છે ? તે હપ્તા ખરીદ પદ્ધતિથી કેવી રીતે જુદી પડે છે ? ખરીદનાર અને વેચનારના ચોપડે નમુનારૂપ આમનોંધ લખો. (૨૦)

અથવા

પ્ર.૨ અમદાવાદના અમર ભાવનગરના ભરતને ૫૦૦ પંખા આડતથી દરેક રૂ.૧૫૦ની પડતરે મોકલે છે. (૨૦)
તે જ દિવસે અમર નીચેના ખર્ચાની ચુકવણી કરે છે.
ભાડું રૂ. ૧૦૦, નુર- રૂ. ૨૦૦ અને વીમો - રૂ. ૫૦૦.
ભરતને તમામ પંખા મળે છે, અને તે અમરને રૂ. ૨૦૦૦૦નો બેંક ડ્રાફટ મોકલે છે.
તે જકાતના રૂ. ૧૫૦૦ અને જાહેરાતના રૂ. ૧૦૦૦ ચૂકવે છે.
વેચાણપત્ર પ્રમાણે ૪૦૦ પંખા દરેક રૂ. ૨૦૦ ના ભાવે રોકડેથી, ૧૦૦ પંખા ગોકુલને અને ૫૦ પંખા અરંવિદને ઉધારથી દરેક રૂ. ૩૦૦ના ભાવે વેચેલ છે.
ગોકુલ અને અરંવિદ બંને નાદાર જાહેર થયા, અને તેમની પાસેથી ૭૫ % રકમ મળી શકી.
ભરત વેચાણ ઉપર ૫ % કમિશનને હકપાત્ર છે. છેવટે ભરત તેનો અમર સાથેનો હિસાબ રોકડેથી સરભર કરે છે.
ઉપરની માહિતી પરથી અમરના ચોપડે આડતમાલખાતું (Consignment Account) તૈયાર કરો.

પ્ર.૩ નીચેના ઉપર યોગ્ય ઉદાહરણ સહિત નોંધ લખો. (૨૦)

(૧) સરેરાશની કલમ

(૨) નમુના નુકશાનની પોલિસી (Consequential Loss Policy)

અથવા

પ્ર.૩ યશ ફર્નિચર માર્ટમાં ૨૮ ડિસેમ્બર, ૨૦૧૦ના રોજ આગ લાગી અને તેમના ચોપડામાંથી નીચેની માહિતી મળી. તમારે દાવાની રકમની ગણતરી કરવાની છે. (૨૦)

(૧) રૂ.૧૦૦૦૦નો માલ સ્ટોક અને રૂ. ૫૦૦૦નું ફર્નિચર બચાવી શકાયું.

(૨) વર્ષ ૨૦૦૭, ૨૦૦૮ અને ૨૦૦૯ની માહિતી નીચે મુજબ છે.

	૨૦૦૭	૨૦૦૮	૨૦૦૯
શરૂ સ્ટોક	૫૦૦૦૦	૬૫૦૦૦	૬૦૦૦૦
ખરીદી	૧૦૦૦૦૦	૧૨૫૦૦૦	૧૩૦૦૦૦
વેચાણ	૧૪૫૦૦૦	૧૬૦૦૦૦	૧૭૫૦૦૦
મજુરી	૪૦૦૦	૪૫૦૦	૫૦૦૦
જાવક માલ ગાડાભાડુ	૫૦૦૦	૬૨૦૦	૬૬૦૦

(૩) પેઢી પાસે માલ સ્ટોક નુકશાન અંગે રૂા. ૬૦૦૦૦ અને ફર્નિચર નુકશાન અંગે રૂા. ૪૫૦૦૦ની આગના વીમાની પોલીસી છે. આગ લાગ્યા તારીખે પેઢી પાસે રૂા. ૭૫૦૦૦નું ફર્નિચર હતું.

(૪) ૩૧-૧૨-૨૦૦૯ના રોજ આખર સ્ટોકનું મૂલ્યાંકન રૂા. ૮૦૦૦૦ હતું.

(૫) વર્ષ દરમિયાન ૨૭ ડિસેમ્બર, ૨૦૧૦ સુધી ખરીદી રૂા.૧૨૦૦૦૦ અને વેચાણ રૂા.૧૫૫૦૦૦ થયેલ હતું.

પ્ર.૪ સુભાષ વ્યવસ્થિત રીતે હિસાબો જાળવતા નથી. તેઓ પોતાની મિલ્કતો અને જવાબદારીઓ અંગે નીચેની માહિતી પુરી પાડે છે. (૨૦)

	૧/૧/૨૦૦૫	૩૧/૧૨/૨૦૦૫
માલના લેણદારો	૨૧૦૦૦	૧૯૦૦૦
ખર્ચના લેણદારો	૧૫૦૦	૧૮૦૦
દેવી હૂંડી	૮૭૦૦	૧૧૫૦૦
પરચુરણ દેવાદારો	૩૫૦૦૦	૩૪૦૦૦
સ્ટોક (પડતર)	૨૮૦૦૦	૨૫૦૦૦
ફર્નિચર	૧૦૦૦૦	૧૨૦૦૦
રોકડ	૫૧૦૦	?

વર્ષ ૨૦૦૫ માટે નીચેની વધારાની માહિતી આપેલ છે.

		રૂા.
બહાર પાડેલી લેણી હૂંડી	-	૨૦૮૦૦
રોકડ વેચાણ	-	૧૫૦૦૦
પરચૂરણ લેણદારોને ચૂકવણી	-	૩૧૦૦૦
ખર્ચાની ચૂકવણી	-	૬૬૦૦
ઉપાડ	-	૮૦૦૦

વર્ષ દરમિયાન ઘાલખાધ રૂા. ૯૦૦ હતી. સુભાષ હંમેશા પડતર ઉપર ૨૫ % નફો ચઢાવી માલ વેચે છે. ફર્નિચર ઉપર શરૂ બાકી ઉપર ૧૦ % ઘસારો ગણો.

સુભાષના ચોપડે વેપાર ખાતું, નફા-નુકશાન ખાતું અને પાકુ-સરવૈયું તૈયાર કરો.

અથવા

પ્ર.૪ શાખા, આડત અને સંયુકત સાહસ (રાશ) વચ્ચેનો તફાવત વિસ્તારથી સમજાવો. (૨૦)

પ્ર.૫ નીચેના પૈકી **ગમે તે બે** ઉપર નોંધ લખો. (૨૦)

(અ) સરકારી હિસાબી પ્રક્રિયાના હેતુઓ

(બ) કૃષિ હિસાબી પદ્ધતિનો અર્થ અને લક્ષણો

(ક) જાહેર હિસાબી સમિતિની ભૂમિકા

(ડ) કૃષિ હિસાબી પદ્ધતિની ઉપયોગીતા

☺☺☺☺

(A-15-Eng) Seat No.:_____ No. of Printed Pages: 03

SARDAR PATEL UNIVERSITY
F.Y.B.COM. (External) EXAMINATION
2017
Thursday, 9th March
02.00 P.M. to 5.00 P.M.
ACC-101 Accountancy I

Maximum Marks: 100

Q.1 A,B and C are in partnership sharing profits and losses in the ratio of 8:5:3.They dissolved the firm on 31st March,2016,where their Balance Sheet was as follows: **[20]**

Liabilities	Amount ₹	Assets		Amount ₹
Capital A/c		Cash		4,000
A	55,000	Sundry Debtors	44000	
		Less: BDR	2200	41,800
B	22,000	Stock		56,390
C	20,170	Furniture		8,620
Sundry Creditors	38,290	**Current Accounts**		
Reserve Fund	14,880	B		17,280
A's currents A/c	3,110	C		25,360
	1,53,450			**1,53,450**

Sale proceeds were debtors ₹.40,000; Stock ₹.48,300 and Furniture ₹.6,000. ₹.37,560 were paid to creditors in full settlement. Cost of dissolution was ₹.1,000. C becomes insolvent and could not pay anything.

Prepare necessary accounts.

OR

Q.1 **Write notes:** **[20]**
1. Sacrifice Ratio, 2.Gearing Ratio 3.Maximum Loss Method

Q.2 P,Q and R are partners of a firm sharing profits and losses in the rate of 3:2:1.Balance sheet of the firm as on 31-12-16 was as under: **[20]**

Balance sheet of the firm as on 31-12-16

Liabilities	Amount ₹	Assets		Amount ₹
Capital A/c		Land & Building		40,000
P	30,000	Plant & Machinery		50,000
Q	22,500	Stock		20,000
R	25,000	Debtors	32500	31,500
		Less: BDR	1000	
P/L A/c	15,000	Bills Receivable		15,000
Sundry Creditors	40,000	Cash		3,500
Bank Loan	20,000			
Other Liabilities	7,500			
	1,60,000			**1,60,000**

They agreed to admit X' in the form on 1-1-17.The conditions are us under:

(P.T.O.)

1. New profit sharing ratio after X's admission will be 3:3:2:1.
2. Assets are revalued as under:
   Land & Building ₹.50,000;Plant & Machinery ₹.45,000;Debtors @ 10% BDR. Stock ₹.17,500.
3. X will bring ₹.18,000 as goodwill and ₹.50,000 as his capital.

Prepare/L Adjustment A/c,Capital Accounts, Cash A/c,Good will A/c and Revised Balance sheet.

OR

Q.2 Write on: **[20]**

1. Treatment of goodwill on retirement.
2. Problems arising on admission of a partner.
3. Steps to be taken on dissolution of partnership firm.
4. Types of Shares and Share Capital.

Q.3a) Read the following account. **[12]**

Furniture A/c

Date	Particulars	Amount ₹	Date	Particulars	Amount ₹
1-1-16	To Balance B/f	4,00,000	30-6-16	By Cash A/c	80,000
1-7-16	To Bank A/c	2,00,000	30-6-16	By P/L A/c	20,000
			31-12-16	By Depreciation A/c	30,000
			31-12-16	By Balance C/f	4,70,000
		6,00,000			**6,00,000**

b) Explain the importance of reading ledger. **[08]**

OR

Q.3 S,R and N are partners in a firm with the shares in profit and losses in proportion of 5:3:2.Their balance sheet disclosed the following position on 31-10-15: **[20]**

Liabilities	Amount ₹	Assets	Amount ₹
Capital A/c		Stock	20,000
S	20,000	Sundry Debtors	30,000
R	22,000	Furniture	4,000
N	12,000		
	54,000		**54,000**

The firm was dissolved on 1st November,15 and it was decided to distribute cash as and when available on realization of assets.

Assets realized as follows:

On 31st December, 2015 ₹.12000

On 14th January 2016 ₹.24000

On 21st February 2016 ₹.6000

All the assets were disposed off on 28th February,2016 and the books were closed.

Show the distribution of cash among partners by maximum loss method.

Q.4 R. Ltd issued 1, 00,000 equity shares of ₹.10 each at a premium of ₹.3 per share. The amount is payable as under:
On application ₹.4 per share (including ₹.1 premium)
On allotment ₹.4 per share (including ₹.2 premium)
On first call ₹.3 per share
On final call ₹. 2 per share
Applications were received for 1,25,000 shares. Share allotment was made after rejecting excess applications.
A share holder holding 250 shares has not paid allotment money and calls. His shares were forfeited after making final call and they were reissued at ₹.9 per share.
Pass journal entries in the books of company. **[20]**

OR

Q.4 Explain: **[20]**
1. Types of accounts and the rules for debit and credit
2. Fictitous and Intangible assets
3. Issue of Shares at discount
4. Steps for reading the account

Q.5 What is balance sheet? What are the purposes of balance sheet and its limitations? **[20]**

OR

Q.5a) Prepare Balance sheet as per company's act 1956 with imaginary figures. **[15]**
b) Explain purchase consideration. **[05]**

— x —

(A-15-GU) Seat No.:_____ No. of Printed Pages: 04

SARDAR PATEL UNIVERSITY
F.Y.B.COM. (External) EXAMINATION
2017
Thursday, 9th March
02.00 P.M. to 5.00 P.M.
ACC-101 Accountancy I

Maximum Marks: 100

પ્ર.1 A, B અને C ૮:૫: ૩ ના પ્રમાણમાં નફા-નુકસાન વહેંચતા એક પેઢીના ભાગીદારો છે. તેઓ તા. ૩૧.૩.૨૦૧૬ ના રોજ પેઢીનું વિસર્જન કરવાનું નક્કી કરે છે જે દિવસે પેઢીનું પાકુ સરવૈયું નીચે મુજબ હતું. [૨૦]

જવાબદારીઓ	રૂા.	મિલકતો	રૂા.
મૂડી ખાતા:		રોકડ	૪,૦૦૦
A	૫૫,૦૦૦	દેવાદારો ૪૪,૦૦૦	
B	૨૨,૦૦૦	બાદ:ધાલ-ખાધ૨,૨૦૦	૪૧,૮૦૦
C	૨૦,૧૭૦	સ્ટોક	૫૬,૩૯૦
લેણદારો	૩૮,૨૯૦	ફર્નિચર	૮,૬૨૦
સામાન્ય અનામત	૧૪,૮૮૦	ચાલુ મિલકતો	
A નું ચાલુ ખાતુ	૩,૧૧૦	B	૧૭,૨૮૦
		C	૨૫,૩૬૦
	૧,૫૩,૪૫૦		૧,૫૩,૪૫૦

મિલકતોની ઉપજ નીચે મુજબ હતી:દેવાદારો રૂા. ૪૦,૦૦૦; સ્ટોક રૂા. ૪૮,૩૦૦;ફર્નિચર રૂા. ૬,૦૦૦. રૂા.૩૭,૫૬૦ લેણદારો ને આપી પતાવટ કરી. વિસર્જન ખર્ચ રૂા. ૧૦૦૦ થયો.

C નાદાર થયો અને તેની મિલકતમાથી વસૂલાત થઇ નહોતી . જરૂરી ખાતા તૈયાર કરો.

અથવા

પ્ર.1 ટૂંકનોધ લખો:- ૧. ભાગનુ પ્રમાણ ૨. લાભનુ પ્રમાણ ૩. મહતમ નુકશાન પધ્ધતિ [૨૦]

(P.T.O.)

પ્ર.૨ P, Q અને R ૩:૨:૧ ના પ્રમાણમાં નફા નુકસાન વહેંચીને એક પેઢીના ભાગીદારો છે. પેઢીનું તા. ૩૧.૧૨.૨૦૧૬ ના રોજનું પાકુ સર્વૈયુ નીચે પ્રમાણે હતુ. [૨૦]

તા.૩૧.૧૨.૨૦૧૬ ના રોજનું પાકુ સરવૈયુ

જવાબદારીઓ	રૂા.	મિલકતો	રૂા.
મૂડી ખાતાઃ		જમીન-મકાન	૪૦,૦૦૦
P	૩૦,૦૦૦	પ્લાન્ટ-યંત્રો	૫૦,૦૦૦
Q	૨૨,૫૦૦	સ્ટોક	૨૦,૦૦૦
R	૨૫,૦૦૦	દેવાદારો ૩૨૫૦૦	
નફા-નુકસાન ખાતુ	૧૫,૦૦૦	ઘાલ-ખાધ ૧૦૦૦	૩૧,૫૦૦
લેણદારો	૪૦,૦૦૦	લેણી મૂડી	૧૫,૦૦૦
બેંક લોન	૨૦,૦૦૦	રોકડ	૩,૫૦૦
અન્ય દેવાં	૭,૫૦૦		
	૧,૬૦,૦૦૦		૧,૬૦,૦૦૦

તા. ૧.૧.૨૦૧૭ ના રોજ તેઓ X ને નીચેની શરતોએ પ્રવેશ આપવા સંમત થાય છે.

૧. X પ્રવેશ પછીનુ નફા-નુકસાનનુ નવુ પ્રમાણ ૩:૩:૨:૧ રહેશે.

૨. મિલકતોનું પુનઃ મૂલ્યાંકન નીચે મુજબ કરવુઃજમીન-મકાન રૂા. ૫૦૦૦૦, પ્લાન્ટ - યંત્રો રૂા.૪૫,૦૦૦,દેવાદારો ૧૦%, ઘાલખાધ અનામત રાખવી, સ્ટોક રૂા.૧૭,૫૦૦,

૩. X રૂા. ૧૮,૦૦૦ પાઘડી તરીકે અને રૂા. ૫૦,૦૦૦ મૂડી તરીકે લાવશે.

તૈયાર કરોઃ ૧.નફા-નુકસાન ખાતુ ૨. મૂડી ખાતા ૩. રોકડ ખાતુ,૪. પાઘડી ખાતુ ૫. સુધારેલ પાકુ સરવૈયું.

અથવા

પ્ર.૨ ટૂંકનોધ લખોઃ [૨૦]

૧. નિવૃત્તિ પર પાઘડીની અસર.

૨ ભાગીદારનો પ્રવેશ પર થતા સમસ્યાઓ

૩.પગલાંઓ ભાગીદારી પેઢી વિસર્જન પર લેવામાં આવશે

૪. શેર પ્રકાર અને શેર મૂડી.

પ્ર.૩અ) નીચેના ખાતાનું વાંચન કરો. [૧૨]

ફર્નિચર ખાતુ

તારીખ	વિગત	રકમ રૂા.	તારીખ	વિગત	રકમ રૂા.
૧.૧.૧૬	બાકી આગળ લાવ્યા	૪,૦૦,૦૦૦	૩૦.૬.૧૬	રોકડ ખાતે	૮૦,૦૦૦
			૩૦.૬.૧૬	ન.નુ.ખાતે	૨૦,૦૦૦
૧.૭.૧૬	બેંક	૨,૦૦,૦૦૦	૩૧.૧૨.૧૬	ઘસારા ખાતે	૩૦,૦૦૦
			૩૧.૧૨.૧૬	બાકી આગળ લઇ ગયા	૪,૭૦,૦૦૦
		૬,૦૦,૦૦૦			૬,૦૦,૦૦૦

બ) ખાતાનાં વાંચનનું મહત્વ સમજાવો. [૦૮]

અથવા

પ્ર.૩ S, R અને N ૫:૩:૨ ના પ્રમાણમાં નફા નુકસાન વહેંચીને એક પેઢીના ભાગીદારો છે. પેઢીનું તા. ૩૧.૧૨.૨૦૧૫ ના રોજનું પાકુ સર્વેયુ નીચે પ્રમાણે હતુ. [૨૦]

જવાબદારીઓ	રૂા.	મિલકતો	રૂા.
મૂડી ખાતાઃ		સ્ટોક	૨૦,૦૦૦
S	૨૦,૦૦૦	દેવાદારો	૩૦,૦૦૦
R	૨૨,૦૦૦	ફર્નિચર	૪,૦૦૦
N	૧૨,૦૦૦		
	૫૪,૦૦૦		૫૪,૦૦૦

૧ .૧૧૨૦૧.૫ ના રોજ પેઢીનું વિસર્જન કરવાનું નક્કી કરે છે અને તે અસ્કયામતો અનુભૂતિ પર રોકડ અને જ્યારે ઉપલબ્ધ વિતરિત કરવા માટે નક્કી કરવામાં આવ્યું હતું.

મિલકતોની ઉપજ નીચે મુજબ હતીઃ

૩૧ ડિસેમ્બર, ના રોજ	૨૦૧૫	રૂા.૧૨,૦૦૦
૧૪ જાન્યુઆરી ના રોજ	૨૦૧૬	રૂા .૨૪,૦૦૦
૨૧ ફેબ્રુઆરી.ના રોજ	૨૦૧૬	રૂા. ૬,૦૦૦

(P.T.O.)

બધા અસ્કયામતો 28 મી ફેબ્રુઆરી, 2016 પર બંધ નિકાલ કરવામાં આવ્યો હતો અને ખાતા બંધ કરવામાં આવી હતી.મહત્તમ નુકશાન પદ્ધતિ દ્વારા ભાગીદારો વચ્ચે રોકડ વિતરણ બતાવો.

પ્ર.૪ R. લી દરેક રૂ. ૧૦ નો તેવા ૧,૦૦,૦૦૦ ઇકવીટી શેર, શેરદીઠ રૂ.૩ ના પ્રીમીયમથી બહાર પળે છે, જેની રકમ નીચે મુજબ મંગાવવામા આવી હતી. [૨૦]

અરજી સાથે - શેર દીઠ રૂ.૪ (રૂ.૧ પ્રીમીયમ સહિત)

મંજુરી સાથે - શેર દીઠ રૂ.૪ (રૂ.૨ પ્રીમીયમ સહિત)

પ્રથમ સાથે - શેર દીઠ રૂ.૩

છેલ્લો સાથે - શેર દીઠ રૂ.૨

કુલ ૧,૨૫,૦૦૦ શેર માટે અરજી મળી હતી અને વધારાની અરજી નામંજુર કરીને શેરની ફાળવણી કરવામા આવી.

એક શેર હોલ્ડર કંપનીના ૨૫૦ શેર ધારણ કરે છે. તે મંજુરી અને હપ્તા ભરતો નથી. તેના શેર, બધાજ હપ્તા મંગાવ્યા બાદ જપ્ત કરવામા આવ્યા અને તે શેરદીઠ રૂ.૯ ના ભાવે ફરીથી બહાર પાડવામા આવ્યા

કંપનીના ચોપડે જરૂરી આમનોંધ લખો.

અથવા

પ્ર.૪ સમજાવો: [૨૦]

૧ એકાઉન્ટ્સ ના પ્રકાર અને ડેબિટ અને ક્રેડિટ માટે નિયમો

૨. અવાસ્તવિક મિલકતો અને અધ્શ્ય મિલકતો

૩. વટાવથી શેર બહાર પાડવા.

૪. એકાઉન્ટ વાંચવા માટે પગલાંઓ

પ્ર.૫ પાકા સરવૈયાની વ્યાખ્યા આપો. પાકા સરવૈયાના ફાયદા અને મર્યાદાઓ સમજાવો.[૨૦]

અથવા

પ્ર.૫અ) કાલ્પનિક આધાર સાથે કંપની એક્ટ 1956 મુજબ બેલેન્સ શીટ તૈયાર કરો. [૧૫]

બ) ખરીદી વિચારણા સમજાવો. [૦૫]

— x —

[A-18G] Seat No. _____ No. of printed pages: 03

SARDAR PATEL UNIVERSITY
F B Com (External) Examination
2017
Saturday, 11th March
2.00 pm - 5.00 pm
BM-101 - Business Mathematics

કુલ ગુણ : ૧૦૦

નોંધ: જમણી બાજુ દર્શાવેલ આંક ગુણ દર્શાવે છે.

પ્ર.૧

(અ) નીચેના સમીકરણોનો વ્યસ્ત શ્રેણિકની મદદથી ઉકેલ મેળવો. (૦૭)

$$x + y + z = 3$$
$$x + 2y + 3z = 6$$
$$3x + y + 2z = 6$$

(બ) જો $\begin{vmatrix} x+1 & x+2 & 3 \\ 3 & x+2 & x+1 \\ x+1 & 2 & x+3 \end{vmatrix} = 0$ (૦૭)

હોય તો x ની શક્ય કિંમતો શોધો.

(ક) નિશ્ચાયકના નિયમો લખો. (૦૬)

અથવા

પ્ર.૧

(અ) ક્રેમરના નિયમનો ઉપયોગ કરી નીચેના સમીકરણો ઉકેલો. (૦૭)

$$\frac{7}{x} + \frac{3}{y} = -4, \quad \frac{3}{x} + \frac{4}{y} = -7; \quad x \neq 0, y \neq 0$$

(બ) જો $A = \begin{bmatrix} 5 & 2 \\ -2 & 4 \end{bmatrix}$ અને $B = \begin{bmatrix} 4 & 3 \\ 2 & -1 \end{bmatrix}$ હોય તો $(AB)^T = B^T A^T$ ચકાસો તથા $|A|$ અને $|B|$ (૦૭)

મેળવો.

(ક) નીચેના પદો ઉદાહરણ સાથે સમજાવો. (૦૬)

(૧) ચોરસ શ્રેણિક (૨) શૂન્ય શ્રેણિક (૩) પરિવર્ત શ્રેણિક

પ્ર.૨

(અ) નીચેનાની કિંમત મેળવો. (૦૭)

$$\lim_{x \to 2} \frac{\sqrt{x+3} - \sqrt{5}}{\sqrt{x+5} - \sqrt{7}}$$

(બ) જો $A = \{1,3\}$, $B = \{5,6\}$ અને $C = \{6, 9\}$ હોય તો સાબિત કરો કે (૦૭)

$$A \times (B \cap C) = (A \times B) \cap (A \times C)$$
$$A \times (B \cup C) = (A \times B) \cup (A \times C)$$

(ક) નીચેના પદો ઉદાહરણ સાથે સમજાવો. (૦૬)

(૧) બે ગણોનો યોગગણ અને છેદગણ (૨) ઘાત ગણ (૩) પૂરકગણ

અથવા

પ્ર.૨

(અ) નીચેનાની કિંમત મેળવો. (૦૭)

$$\lim_{n \to \infty} \frac{4\,[1^3 + 2^3 + 3^3 + \ldots\ldots + n^3]}{n^4}$$

(બ) નીચેના માટે દ'-મોર્ગનના નિયમો ચકાસો. (૦૭)

$U = \{1, 2, 3, 4, 5, 6, 7, 8, 9, 10\}$

$A = \{1, 2, 4, 6\}, B = \{3, 4, 5, 6\}$

(ક) નીચેનાની કિંમત મેળવો. (૦૬)

$$\lim_{x \to -1} \frac{x^{24} - 1}{x^{21} + 1}$$

પ્ર.૩

(અ) નીચેના માટે dy/dx મેળવો. (૦૭)

(૧) $y = \left(\sqrt{x} - \frac{1}{\sqrt{x}}\right)\left(\sqrt{x} + \frac{1}{\sqrt{x}}\right)\left((x + \frac{1}{x}\right)$

(૨) $y = 3^x \,.\, x^3 \,.\, 3^3$

(બ) વિકલનની વ્યાખ્યાનો ઉપયોગ કરી વિધેય $f(x) = \frac{2x-3}{3x-2}$ માટે $f^1(x)$ મેળવો. (૦૭)

(ક) વિકલનના નિયમો લખો. (૦૬)

અથવા

પ્ર.૩

(અ) વિધેય $f(x) = x^3 - 3x + 4$ કયા બિંદુ માટે મહત્તમ અને કયા બિંદુ માટે ન્યૂનતમ થાય ? આ વિધેયની મહત્તમ અને ન્યૂનતમ કિંમતો પણ મેળવો. (૦૭)

(બ) એક વસ્તુનું ખર્ચનું વિધેય $C = 2x^2 + \frac{108}{x} + 25$ છે. જ્યાં x એ વસ્તુની સંખ્યા છે. તો ખર્ચનું વિધેય ન્યૂનતમ થાય ત્યારે x ની કિંમત શોધો તથા ન્યૂનતમ ખર્ચ પણ શોધો. (૦૭)

(ક) જો માંગનું વિધેય $x = 24 - 3P$ હોય તો મહત્તમ આમદાની માટેની કિંમત શોધો. (૦૬)

પ્ર.૪

(અ) બિંદુઓ (1,0) અને (2,–1) માંથી પસાર થતી રેખાનું સમીકરણ મેળવો તથા બિંદુ (2, 2) આ રેખા પર છે કે નહી તે ચકાસો. (૦૭)

(બ) નીચેની સમસ્યાનો આલેખની રીતે ઉકેલ મેળવો. (૦૭)

ન્યૂનતમ $Z = 5000x + 7000y$

જ્યાં $100x + 120y \geq 5000$

$200x + 120y \geq 6000$

$200x + 400y \geq 14000$

$x, y \geq 0$

(ક) બિંદુ (x_1, y_1) માંથી પસાર થતી અને m ઢાળવાળી રેખાનું સમીકરણ મેળવો. (૦૬)

અથવા

પ્ર.૪

(અ) નીચેની સમસ્યાનો ઉકેલ આલેખની મદદથી મેળવો. (૦૭)

મહત્તમ $Z = 6x + 7y$

જ્યાં $2x + 4y \leq 48$

$4x + 2y \leq 60$

$x, y \geq 0$

(બ) જે રેખાનો ઢાળ 1/5 હોય અને તે, બે રેખાઓ $x - 4y + 18 = 0$ અને $x + y - 12 = 0$ ના છેદનબિંદુમાંથી પસાર થતી હોય, તો તે રેખાનું સમીકરણ મેળવો. (૦૭)

(ક) સુરેખ આયોજનનો અર્થ સમજાવી તેના ઉપયોગો જણાવો. (૦૬)

પ્ર.૫

(અ) નીચેના કાર્ય વહેંચણીના પ્રશ્નનો ઉકેલ મેળવો. (૦૭)

	P	Q	R	S	T
A	8	4	2	6	7
B	0	9	5	5	4
C	3	8	9	2	6
D	4	3	1	0	3
E	9	5	8	9	5

(બ) એક શહેરની હાલની વસ્તી 49949 છે. સાત વર્ષ પહેલા આ જ શહેરની વસ્તી 35498 હતી. તો આ શહેરની વસ્તી વધારાનો વાર્ષિક દર શોધો. (૦૭)

(ક) નીચેના પદો સમજાવો. (૦૬)

(૧) સાદુ વ્યાજ (૨) એન્યુઈટી (૨) સિંકિંગ ફંડ અથવા પરતનિધિ

અથવા

પ્ર.૫

(અ) નીચેના કાર્ય-વહેંચણીના પ્રશ્નને ઉકેલો. (૦૭)

	A	B	C	D
P	10	12	4	9
Q	6	5	3	8
R	2	3	4	5
S	6	7	3	10

(બ) જો રૂ. 4000નું 12% ના દરે 3 વર્ષ માટે ચક્રવૃદ્ધિ વ્યાજે રોકાણ કરવામાં આવે તો 3 વર્ષના અંતે કેટલી રકમ પરત મળે જો વ્યાજની ગણતરી (૧) વર્ષમાં એકવાર (૨) વર્ષમાં 2 વાર કરવામાં આવે. (૦૭)

(ક) રીતેશ રૂ. 200000માં એક મશીન ખરીદે છે. આ મશીનનું અંદાજીત આયુષ્ય 12 વર્ષનું છે. જ્યારે આ મશીન નવું ખરીદવાનું થાય ત્યારે તેની કિંમત અગાઉના કરતાં બમણી થઈ જશે એવો અંદાજ છે. તો આ નવું મશીન ખરીદવા માટે દર વર્ષની 31મી ડિસેમ્બરે 15%ના દરે 12 વર્ષ સુધી કેટલું રોકાણ કરવું જોઇએ ? (૦૬)

☺☺☺☺☺

[A-20 E&G] Seat No. _____ No. of printed page : 2

SARDAR PATEL UNIVERSITY
F.Y.B.Com. (External) Examination
Tuesday, 14th March 2017
2.00 pm - 5.00 pm
BO-101 : Business Organisation - I

Total Marks: 100

Note : (i) Mention clearly the option you attempt.
(ii) Figures to the right indicate full marks.

Q.1 (20)
(A) Describe the procedure of share allotment.
(B) Write note on : Winding up of company.

OR

Q.1 Write notes on : (20)
(1) Forfeiture of Shares
(2) Share transfer
(3) Debentures

Q.2 Describe the powers, duties and responsibilities of a Director of Company. (20)

OR

Q.2 Write notes on: (20)
(1) Register of Members
(2) Managing Director

Q.3 Describe the qualifications, rights and duties of company secretary. (20)

OR

Q.3 Write notes on: (20)
(1) Statutory Meeting
(2) 'Role of Shareholders' Association in India

Q.4 Write short notes on: (20)
(1) Notice (2) Agenda (3) Resolution

OR

Q.4 Write notes on: (20)
(1) First Board meeting
(2) Share certificate
(3) Methods of acquiring membership of company

Q.5 Write in Details on. (20)
"Annual General Meeting."

OR

Q.5 Write notes on: (20)
(1) Types of Shares
(2) Proxy
(3) Extra ordinary meeting

[A-20 E&G] Seat No. _____ No. of printed page : 2

SARDAR PATEL UNIVERSITY
F.Y.B.Com. (External) Examination
Tuesday, 14th March 2017
2.00 pm - 5.00 pm
BO-101 : Business Organisation - I

Total Marks: 100

પ્ર.૧ (૨૦)
(અ) શેર વહેંચણીની પ્રક્રિયા વર્ણવો.
(બ) નોંધ લખો : કંપની સમેટી લેવી.

અથવા

પ્ર.૧ નોંધ લખો : (૨૦)
(૧) શેરની જપ્તી (૨) શેર ફેરબદલી (૩) ડિબેંચર

પ્ર.૨ કંપનીના ડિરેક્ટરની સત્તા, ફરજો અને જવાબદારી વર્ણવો. (૨૦)

અથવા

પ્ર.૨ નોંધ લખોઃ (૨૦)
(૧) સભ્ય પત્રક (૨) મેનેજીંગ ડીરેક્ટર

પ્ર.૩ કંપની સેક્રેટરીની લાયકાતો, સત્તા અને ફરજો વર્ણવો. (૨૦)

અથવા

પ્ર.૩ નોંધ લખોઃ (૨૦)
(૧) કાયદેસરની પ્રથમ સભા
(૨) ભારતમાં શેર હોલ્ડરના સત્તા મંડળોની ભૂમિકા

પ્ર.૪ નોંધ લખોઃ (૨૦)
(૧) નોટીસ (૨) કાર્યસૂચિ (૩) ઠરાવ

અથવા

પ્ર.૪ નોંધ લખોઃ (૨૦)
(૧) પ્રથમ બોર્ડ સભા
(૨) શેર પ્રમાણપત્ર
(૩) કંપનીનું સભ્યપદ પ્રાપ્ત કરવાની પદ્ધતિ

પ્ર.૫ વિગતે નોંધ લખોઃ વાર્ષિક સાધારણ સભા (૨૦)

અથવા

પ્ર.૫ નોંધ લખોઃ (૨૦)
(૧) શેરના પ્રકાર (૨) પ્રતિતાધિકાર (૩) અસાધારણ સભા

*****

(A-19-Eng) Seat No. _____

No. of printed pages: 01

SARDAR PATEL UNIVERSITY

FIRST YEAR B.COM (EXTERNAL) EXAMINATION

WEDNESDAY, MARCH 15, 2017

PBM-101 PRINCIPLES OF BUSINESS MANAGEMENT

TIME: 2.00 P.M. TO 5.00 P.M. **TOTAL MARKS: 100**

Note: Figures to the right indicate marks.

Draw diagrams and cite examples wherever necessary.

Q.1 Explain the concept and significance of Management. (20)

OR

Q.1 Write a note on Managerial roles and skills. (20)

Q.2 Explain the concept of planning and Describe the steps in planning. (20)

OR

Q.2 Clarify the types of plans. (20)

Q.3 Explain the concept of Line and Functional Organisation. (20)

OR

Q.3 Explain the concept of delegation of authority. Explain the elements in delegation and principles of delegation. (20)

Q.4 Explain the Maslow theory of motivation. (20)

OR

Q.4 Define Leadership and explicate leadership styles. (20)

Q.5 Explicate the concept of managerial control and Discuss the need and importance of managerial control. (20)

OR

Q.5 Describe the process of controlling. (20)

—X—

[A-19-GUJ] Seat No. _____ No. of printed page: 1

SARDAR PATEL UNIVERSITY
F. Y. B. Com. (EXTERNAL) EXAMINATION
2017
Wednesday, 15th March
2.00 p.m. to 5.00 p.m.
PBM 101 : Principles of Business Management

કુલ ગુણઃ ૧૦૦.

પ્ર.૧ સંચાલનનો ખ્યાલ અને મહત્ત્વ સમજાવો. (૨૦)

અથવા

પ્ર.૧ સંચાલકિય ભૂમિકાઓ અને કુશળતા પર નોંધ લખો. (૨૦)

પ્ર.૨ આયોજનનો ખ્યાલ સમજાવો અને આયોજનના પગલાંઓ વર્ણવો. (૨૦)

અથવા

પ્ર.૨ યોજનાના પ્રકાર સ્પષ્ટ કરો. (૨૦)

પ્ર.૩ લાઇન અને ફંકશનલ ઓગ્રેનાઇઝેસનનો ખ્યાલ સમજાવો. (૨૦)

અથવા

પ્ર.૩ સત્તા સોંપણીનો ખ્યાલ સમજાવો. પ્રતિનિધિ મંડળના તત્ત્વો અને પ્રતિનિધિ મંડળના સિધ્ધાંતો સમજાવો. (૨૦)

પ્ર.૪ પ્રેરણાનો માસ્લો (Maslow) નો સિધ્ધાંત સમજાવો. (૨૦)

અથવા

પ્ર.૪ નેતૃત્વની વ્યાખ્યા આપો અને નેતૃત્વની શૈલીઓ સમજાવો. (૨૦)

પ્ર.૫ સંચાલકિય નિયંત્રણ સમજાવો અને સંચાલકિય નિયંત્રણની જરૂરીયાત સમજાવો. (૨૦)

અથવા

પ્ર.૫ નિયંત્રણની પ્રક્રિયા વર્ણવો. (૨૦)

☺☺☺☺

(A-43-Eng) Seat No: ..... No. of Printed Pages : 1

SARDAR PATEL UNIVERSITY

FY B.COM (EXTERNAL) EXAMINATION

Thursday, 16 March 2017

02:00 p.m. to 5:00 p.m.

PECO:101 PRINCIPLES OF ECONOMICS-I

Total Marks: 100

Note: Figures to the right indicate full marks; draw figures wherever necessary

Q.1 (a)What are the basic assumptions of an economy? –Explain [10]
(b)Discuss in detail the basic problems of an economy [10]

OR

Q.1. What is indifference curve? Examine in detail the properties of indifference curve. [20]

Q.2 Discuss in detail the law of demand with its affecting factors with the help of schedule and diagram. [20]

OR

Q.2 Explain in detail the consumer surplus and Consumer's Equilibrium [20]

Q.3 Write short notes on : [10]
(1) Law of Supply [10]
(2) Factors affecting the supply

OR

Q.3 Explain in detail the change and shifting of the supply curve (Increase & Decrease) [20]

Q.4 Discuss in detail the various short -run costs of total average cost, average fixed cost, average variable cost and marginal cost. [20]

OR

Q.4 (A)Explain the concepts of total revenue, average revenue and marginal revenue. [10]
(B)Explain the nature of revenues under perfect competition and monopoly. [10]

Q.5 Write short notes on :
(a)Equilibrium under perfect competition [10]
(b) Features of Oligopoly market [10]

OR

Q.5 Discuss in detail the liquidity preference theory of rate of interest by Keynes [20]

— x —

(A-43-GU) Seat No.: _____ No. of Printed Pages : 1

SARDAR PATEL UNIVERSITY

FY B.COM (EXTERNAL) EXAMINATION

Thursday, 16 March 2017

02:00 p.m. to 5:00 p.m.

PECO: 101 PRINCIPLES OF ECONOMICS-I

Total Marks: 100

નોંધ: જરૂર પડે ત્યાં આકૃતિ, ચાર્ટ, અને ટેબલ દોરો

પ્રશ્ન.1 (a) અર્થશાસ્ત્ર મા મુખ્ય ધારણાઓ કઇ કઇ છે ? સમજાવો. [10]

(b) અર્થશાસ્ત્ર ની મુખ્ય આર્થિક સમસ્યાઓ વિગતે સમજાવો [10]

અથવા

પ્રશ્ન.1. તટસ્થ રેખા એટલે શું ? તેના લક્ષણો વિગતે સમજાવો [20]

પ્રશ્ન.2 માંગ નો નિયમ આકૃતિ અને અનુસૂચિ અને તેના અસરકરતા પરિબળો સાથે વિગતે સમજાવો. [20]

અથવા

પ્રશ્ન.2 ગ્રાહક નો અધિકસંતોષ અને ગ્રાહક ની સમતુલા વિગતે સમજાવો. [20]

પ્રશ્ન.3 ટૂંક નોંધ લખો: [10]

(1) પુરવઠા નો નિયમ [10]

(2)) પુરવઠા ને અસરકરતા પરિબળો

અથવા

પ્રશ્ન.3 પુરવઠા રેખા માં ફેરફાર અને પરિવર્તન વિગતે સમજાવો. (વધારો અને ઘટાડો) [20]

પ્રશ્ન.4 ટૂંકગાળાના ખર્ચ ના ખ્યાલ માં કુલ સરેરાશ ખર્ચ, સરેરાશ સ્થિર ખર્ચ ,સરેરાશ અસ્થિર ખર્ચ અને સીમાંત ખર્ચ વિગતે ચર્ચો. [20]

અથવા

પ્રશ્ન.4 (A) કુલઆવક, સરેરાશ આવક અને સીંમાત આવક નાં ખ્યાલ સમજાવો. [10]

(B) પૂર્ણહરિફાઇ નાં બજાર મા અને ઇજારાવાળા બજાર મા આવક નાં સ્વરૂપ સમજાવો. [10]

પ્રશ્ન.5 ટૂંક નોંધ લખો:

(a) પૂર્ણહરિફાઇ નાં બજાર મા સમતુલા [10]

(b) અલ્પહસ્તક ઇજારા નાં લક્ષણો. [10]

અથવા

પ્રશ્ન.5 કેઇન્સ નો તરલતા પસંદગી નો વ્યાજ ના દર નો સિધ્ધાંત વિગતે ચર્ચો. [20]

— x —